සියලු ම හිමිකම් ඇවිරිණි / முழுப் பதிப்புரிமையுடையது / All Rights Reserved]

ශ්‍රී ලංකා විභාග දෙපාර්තමේන්තුව ශ්‍රී ලංකා විභාග දෙපාර්තමේන්තුව
இலங்கைப் பரீட்சைத் திணைக்களம் இலங்கைப் பரீட்சைத் திணைக்களம்
Department of Examinations, Sri Lanka Department of Examinations, Sri Lanka

60 S I,II

අධ්‍යයන පොදු සහතික පත්‍ර (සාමාන්‍ය පෙළ) විභාගය, 2018 දෙසැම්බර්
கல்விப் பொதுத் தராதரப் பத்திர (சாதாரண தர)ப் பரீட்சை, 2018 டிசெம்பர்
General Certificate of Education (Ord. Level) Examination, December 2018

වෘපාර හා ගිණුම්කරණ අධ්‍යයනය I, II
வணிகக் கல்வியும் கணக்கீடும் I, II
Business and Accounting Studies I, II

2018.12.12 / 0830 - 1140

පැය තුනයි
மூன்று மணித்தியாலம்
Three hours

අමතර කියවීම් කාලය - මිනිත්තු 10 යි
மேலதிக வாசிப்பு நேரம் - 10 நிமிடங்கள்
Additional Reading Time - 10 minutes

අමතර කියවීම් කාලය ප්‍රශ්න පත්‍රය කියවා ප්‍රශ්න තෝරා ගැනීමටත් පිළිතුරු ලිවීමේදී ප්‍රමුඛත්වය දෙන ප්‍රශ්න සංවිධානය කර ගැනීමටත් යොදාගන්න.

වෘපාර හා ගිණුම්කරණ අධ්‍යයනය I

සැලකිය යුතුයි:
(i) **සියලු ම** ප්‍රශ්නවලට පිළිතුරු සපයන්න.
(ii) අංක **1** සිට **40** තෙක් ප්‍රශ්නවල, දී ඇති (1), (2), (3), (4) යන පිළිතුරුවලින් **නිවැරදි හෝ වඩාත් ගැළපෙන හෝ** පිළිතුර තෝරා ගන්න.
(iii) **ඔබට සැපයෙන පිළිතුරු පත්‍රයේ එක් එක් ප්‍රශ්නය සඳහා දී ඇති කව අතුරෙන් ඔබ තෝරාගත් පිළිතුරෙහි අංකයට සැසඳෙන කවය තුළ (X) ලකුණ යොදන්න.**
(iv) එම පිළිතුරු පත්‍රයේ පිටුපස දී ඇති අනෙක් උපදෙස් ද සැලකිල්ලෙන් කියවා, ඒවා පිළිපදින්න.

- පහත සඳහන් සිද්ධිය ඇසුරෙන් අංක **1** සිට **5** තෙක් ප්‍රශ්නවලට පිළිතුරු සපයන්න.

'ළඟම පාසල හොඳම පාසල' සංකල්පයට අනුව මෑතකදී නව විද්‍යාගාරය ඇතුළු පාසලේ ගොඩනැගිලි සංවර්ධනය කෙරුණු නෙළුම්විල මහා විද්‍යාලයේ 2017 වර්ෂයේ අ.පො.ස. (උ. පෙළ) විභාගයෙන් විශිෂ්ට ලෙස සමත් ව ඇතට රවිමල් සමාගමේ තාවකාලික රැකියාවක නියුතු සමාධි විශ්වවිද්‍යාලයට තේරී ඇති බව දන්වා විශ්වවිද්‍යාල ප්‍රතිපාදන කොමිෂන් සභාව මගින් ඇයට ලිපියක් එවා ඇත.

1. ඉහත සිද්ධියේ සඳහන් නෙළුම්විල මහා විද්‍යාලය මගින් සපුරාලනු ලබන මූලික මිනිස් අවශ්‍යතාව කුමක් ද?
(1) සෞඛ්‍යය (2) නිවාස (3) ආරක්ෂාව (4) අධ්‍යාපනය

2. විශ්වවිද්‍යාල ප්‍රතිපාදන කොමිෂන් සභාව අයත් වන ව්‍යාපාර සංවිධාන වර්ගය වන්නේ,
(1) රාජ්‍ය සංස්ථා ය. (2) රජයේ දෙපාර්තමේන්තු ය.
(3) රාජ්‍ය සමාගම් ය. (4) සංස්ථාපිත සමාගම් ය.

3. ඉහත සිද්ධිය සම්බන්ධ නිවැරදි ප්‍රකාශය තෝරන්න.
(1) 'ළඟම පාසල හොඳම පාසල' සංකල්පය, ආර්ථික පරිසර සාධකයකි.
(2) පාසලේ ගොඩනැගිලි, භූමිය යන නිෂ්පාදන සාධකයට අයත් වේ.
(3) විශ්වවිද්‍යාල ප්‍රතිපාදන කොමිෂන් සභාව, සේවා සපයන ව්‍යාපාරයකි.
(4) නෙළුම්විල මහා විද්‍යාලයේ සිසුන්, එම විද්‍යාලයේ බාහිර පරිසර සාධකයකි.

4. ඉහත සිද්ධියේ සඳහන් සන්නිවේදනයට අදාළ යවන්නා, පණිවුඩය, මාධ්‍යය හා ලබන්නා පිළිවෙළින් දැක්වෙන පිළිතුර තෝරන්න.
(1) සමාධි → සමාධි විශ්වවිද්‍යාලයට තෝරාගෙන ඇත → ලිඛිත → විශ්වවිද්‍යාල ප්‍රතිපාදන කොමිෂන් සභාව
(2) සමාධි → ලිඛිත → සමාධි විශ්වවිද්‍යාලයට තෝරාගෙන ඇත → විශ්වවිද්‍යාල ප්‍රතිපාදන කොමිෂන් සභාව
(3) විශ්වවිද්‍යාල ප්‍රතිපාදන කොමිෂන් සභාව → සමාධි විශ්වවිද්‍යාලයට තෝරාගෙන ඇත → ලිඛිත → සමාධි
(4) විශ්වවිද්‍යාල ප්‍රතිපාදන කොමිෂන් සභාව → ලිඛිත → සමාධි විශ්වවිද්‍යාලයට තෝරාගෙන ඇත → සමාධි

5. ඉහත සිද්ධියේ සඳහන් රවිමල් සමාගම සම්බන්ධ නිවැරදි ප්‍රකාශය තෝරන්න.
(1) මෙම ව්‍යාපාර නාමය ලියාපදිංචි කිරීම අනිවාර්ය වේ.
(2) මෙම ව්‍යාපාරයට නීතිමය පුද්ගලභාවයක් ඇත.
(3) මෙම ව්‍යාපාරයේ අයිතිකරුගේ වගකීම සීමිත වේ.
(4) මෙම ව්‍යාපාරය රාජ්‍ය අංශයේ ව්‍යාපාර ආයතනයකි.

HELPMATE

[දෙවැනි පිටුව බලන්න.

6. ගොවියකු තම ව්‍යාපාරයට ගංවතුර නිසා සිදු වූ අලාභය ද දරා ගනිමින් සාර්ථකව ව්‍යාපාරය කර ගෙන යාම, අයත් වන නිෂ්පාදන සාධකය කුමක් ද?
(1) භූමිය (2) ශ්‍රමය (3) ප්‍රාග්ධනය (4) ව්‍යවසායකත්වය

7. ශ්‍රී ලංකා රුපියලේ අගයට සාපේක්ෂව ඇමරිකානු ඩොලරයේ අගය ඉහළ යාම ඇඟලුම් අපනයනය කරන සමාගමකට
(1) අභ්‍යන්තර පරිසර සාධකයකි. (2) ආර්ථික පරිසර සාධකයකි.
(3) නෛතික පරිසර සාධකයකි. (4) තාක්ෂණික පරිසර සාධකයකි.

- පහත සිද්ධිය ඇසුරෙන් අංක **8** හා **9** ප්‍රශ්නවලට පිළිතුරු සපයන්න.

ලංකා බැංකුවේ ජංගම ගිණුමක් හිමි සුභාෂ් කවිරත්න, තම ගනුදෙනුකරුවකු වන දීපාල් සමරදිවාකර වෙත රු. 100 000 ක චෙක්පතක් නිකුත් කළ අතර, දීපාල් සමරදිවාකර එය බැංකු කවුන්ටරයෙන් මුදල් කර ගත්තේ ය.

8. මෙම චෙක්පතේ අණලදු හා ආදායකයා පිළිවෙළින් දැක්වෙන පිළිතුර තෝරන්න.
(1) ලංකා බැංකුව හා දීපාල් සමරදිවාකර (2) දීපාල් සමරදිවාකර හා ලංකා බැංකුව
(3) ලංකා බැංකුව හා සුභාෂ් කවිරත්න (4) සුභාෂ් කවිරත්න හා දීපාල් සමරදිවාකර

9. මෙම සිද්ධියට අදාළව නිකුත් කරන ලද චෙක්පත,
(1) සාමාන්‍ය රේඛනය සහිත චෙක්පතකි. (2) විශේෂ රේඛනය සහිත චෙක්පතකි.
(3) රේඛනය නොකළ චෙක්පතකි. (4) බැංකු ජංගම ගිණුමක තැන්පත් කළ නොහැකි ය.

10. රක්ෂණයට සම්බන්ධ පළමු පක්ෂය.....①..... ලෙස හඳුන්වන අතර දෙවන පක්ෂය.....②..... ලෙස හැඳින්වේ.
ඉහත ප්‍රකාශයේ ① හා ② ස්ථානවලට අදාළ නිවැරදි යෙදුම් පිළිවෙළින් දැක්වෙන පිළිතුර තෝරන්න.
(1) රක්ෂකයා, රක්ෂිතයා (2) රක්ෂිතයා, රක්ෂකයා
(3) රක්ෂණ ආයතනය, රක්ෂිතයා (4) රක්ෂකයා, රක්ෂණ ආයතනය

11. විද්‍යුත් නොවන සංඥා සන්නිවේදන ක්‍රමයක් දැක්වෙන රූපසටහන කුමක් ද?

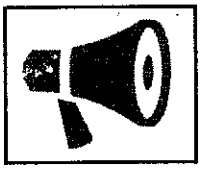
(1)

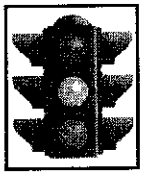
(2)

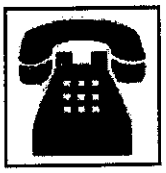
(3)

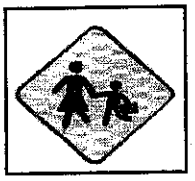
(4)

12. පහත **X** තීරුවේ ප්‍රවාහනය හා සම්බන්ධ සිදුවීම් කිහිපයක් ද, **Y** තීරුවේ ප්‍රවාහන මූලිකාංග ද දැක්වේ.

X	Y
1. 1990 ගිලන් රථ සේවාව දීප ව්‍යාප්තව පුළුල් කිරීම	A - මාර්ගය
2. උතුරු අධිවේගී මාර්ගයේ ඉදිකිරීම් කටයුතු ආරම්භ කිරීම	B - මාධ්‍යය
3. පිටකොටුව මධ්‍යම බස් නැවතුම්පොළ නවීකරණය කිරීම	C - බලය
4. ලෝක වෙළෙඳපොළේ බොර තෙල් මිල අනුව ඉන්ධන මිල සංශෝධනය කිරීම	D - පර්යන්තය

ඉහත **X** තීරුවේ සඳහන් සිදුවීම් **Y** තීරුවේ සඳහන් ප්‍රවාහන මූලිකාංග සමග පිළිවෙළින් ගළපන ලද පිළිතුර තෝරන්න.
(1) A, B, D හා C (2) B, A, C හා D (3) B, A, D හා C (4) B, C, A හා D

- පහත සිද්ධිය ඇසුරෙන් අංක **13** හා **14** ප්‍රශ්නවලට පිළිතුරු සපයන්න.

පොත් ප්‍රකාශකයෙක් කොළඹ ජාත්‍යන්තර පොත් ප්‍රදර්ශන භූමියේ ප්‍රධාන පිවිසුම් දොරටුව අසලින් තමාගේ වෙළෙඳ කුටිය වෙන් කර ගැනීමට තීරණය කර සේවකයකු ද බඳවා ගත්තේ ය.

13. මෙම සිද්ධියේ ඇතුළත් කළමනාකරණ කාර්ය දෙක වන්නේ,
(1) සැලසුම්කරණය හා මෙහෙයවීමයි. (2) සැලසුම්කරණය හා සංවිධානකරණයයි.
(3) සංවිධානකරණය හා පාලනයයි. (4) මෙහෙයවීම හා සංවිධානකරණයයි.

14. මෙම සිද්ධියේ සඳහන් අලෙවිකරණ මිශ්‍රයේ විචල්‍ය දෙක වන්නේ,
(1) ප්‍රවර්ධනය හා නිෂ්පාදිතයයි. (2) ප්‍රවර්ධනය හා ස්ථානයයි.
(3) නිෂ්පාදිතය හා ස්ථානයයි. (4) නිෂ්පාදිතය හා මිලයි.

HELPMATE

15. භාණ්ඩාගාර බිල්පත් සම්බන්ධව **වැරදි** ප්‍රකාශය තෝරන්න.
(1) ආයෝජකයකුට භාණ්ඩාගාර බිල්පත් මිල දී ගත හැක්කේ ප්‍රාථමික වෙළෙඳුන් මගිනි.
(2) භාණ්ඩාගාර බිල්පත් යනු අවදානම් රහිත ආයෝජනයකි.
(3) භාණ්ඩාගාර බිල්පත් රජයේ දිගුකාලීන මූල්‍ය අවශ්‍යතා ඉටු කර ගැනීමට යොදා ගැනේ.
(4) භාණ්ඩාගාර බිල්පත්වලට පූර්ණ රාජ්‍ය ආරක්ෂාව පවතී.

16. ආයෝජකයකු රජයේ භාණ්ඩාගාර බිල්පත්වල ආයෝජනය කිරීමෙන් ලැබෙන ප්‍රතිලාභයට වඩා ඉහළ ප්‍රතිලාභයක් සාමාන්‍ය කොටස්වල ආයෝජනය කිරීමෙන් බලාපොරොත්තු වේ. මෙයට හේතුව වන්නේ සාමාන්‍ය කොටස්වල පවතින
(1) පහළ අවදානම ය. (2) ඉහළ අවදානම ය.
(3) ඉහළ පොලී ආදායම ය. (4) ඉහළ රාජ්‍ය ආරක්ෂාව ය.

17. මූලික ගිණුම්කරණ සමීකරණය නිවැරදිව දැක්වෙන පිළිතුර තෝරන්න.
(1) වත්කම් + වගකීම් = හිමිකම් (2) වත්කම් – වගකීම් = හිමිකම්
(3) වත්කම් + හිමිකම් = වගකීම් (4) හිමිකම් – වගකීම් = වත්කම්

18. සේවක වැටුප් රු. 8000 ක් ගෙවීම නිසා ව්‍යාපාරයක,
(1) වත්කම් රු. 8 000 කින් අඩු වී, හිමිකම් රු. 8 000 කින් අඩු වේ.
(2) වත්කම් රු. 8 000 කින් අඩු වී, හිමිකම් රු. 8 000 කින් වැඩි වේ.
(3) වත්කම් රු. 8 000 කින් වැඩි වී, වගකීම් රු. 8 000 කින් වැඩි වේ.
(4) හිමිකම් රු. 8 000 කින් අඩු වී, වගකීම් රු. 8 000 කින් වැඩි වේ.

19. කසුන්ගේ ව්‍යාපාරයේ 2018.01.01 දිනට හිමිකම රු. 150 000 ක් වූ අතර 2018.01.31 දිනට හිමිකම රු. 170 000 ක් විය. මෙම කාලය තුළ ව්‍යාපාරයේ එක් ගනුදෙනුවක් පමණක් සිදු වූයේ නම්, එම ගනුදෙනුව වන්නේ,
(1) රු. 170 000 ක ප්‍රාග්ධනය යෙදවීම ය.
(2) අයිතිකරු විසින් රු. 20 000 ක භාණ්ඩ පෞද්ගලික ප්‍රයෝජනයට ගැනීම ය.
(3) පිරිවැය රු. 60 000 ක් වූ තොගයක් රු. 40 000 කට ණයට විකිණීම ය.
(4) පිරිවැය රු. 40 000 ක් වූ තොගයක් රු. 60 000 කට අත්පිට මුදලට විකිණීම ය.

20. ව්‍යාපාරයක සිදු වූ ගනුදෙනුවක් සහ එම ගනුදෙනුව සටහන් කිරීමට අදාළ අසම්පූර්ණ ද්විත්ව සටහන පහත දැක්වේ.

- ණයගැතියකුගේ රු. 25 000 ක් වූ ගිණුම පියවීම සඳහා රු. 22 000 ක් මුදලින් ලැබීම

		රු.
• මුදල් ගිණුම	හර	22 000
---------- ①	ගිණුම හර	---------- ②
	ණයගැති ගිණුම බැර	---------- ③

ඉහත ප්‍රකාශයේ ①, ② සහ ③ යන ස්ථානවලට අදාළ නිවැරදි අයිතම පිළිවෙළින්,
(1) දුන් වට්ටම්, රු. 3 000 හා රු. 25 000 වේ. (2) ලද වට්ටම්, රු. 3 000 හා රු. 25 000 වේ.
(3) දුන් වට්ටම්, රු. 3 000 හා රු. 22 000 වේ. (4) ලද වට්ටම්, රු. 3 000 හා රු. 22 000 වේ.

21. ද්විත්ව සටහන් රීතිය සම්බන්ධ පහත ප්‍රකාශ අතුරෙන් නිවැරදි ප්‍රකාශය තෝරන්න.
(1) වැඩිවීම් හර, අඩුවීම් බැර යන ද්විත්ව සටහන් රීතිය අදාළ වන්නේ වගකීම් ගිණුම්වලට ය.
(2) වැඩිවීම් හර, අඩුවීම් බැර යන ද්විත්ව සටහන් රීතිය අදාළ වන්නේ හිමිකම් ගිණුම්වලට ය.
(3) වැඩිවීම් බැර, අඩුවීම් හර යන ද්විත්ව සටහන් රීතිය අදාළ වන්නේ ආදායම් ගිණුම්වලට ය.
(4) වැඩිවීම් බැර, අඩුවීම් හර යන ද්විත්ව සටහන් රීතිය අදාළ වන්නේ වත්කම් ගිණුම්වලට ය.

- පහත සඳහන් තොරතුරු ඇසුරෙන් අංක **22** හා **23** ප්‍රශ්නවලට පිළිතුරු සපයන්න.

පසිඳු පොත් ප්‍රකාශකයෝ ව්‍යාපාරයේ සිදු වූ ගනුදෙනු කිහිපයක් පහත දැක්වේ.

A - රු. 250 000 ක් වටිනා මුද්‍රණ යන්ත්‍රයක් ණයට ගැනීම
B - රු. 50 000 ක් වටිනා මුද්‍රණ කඩදාසි රුවන්ගෙන් ණයට ගැනීම
C - මොරටු ලී බඩු සමාගමෙන් රු. 100 000 ක් වටිනා ලී බඩු උපකරණ ණයට ගැනීම
D - පිරිවැය රු. 100 000 ක් වූ පොත් තොගයක් රු. 160 000 කට ණයට විකිණීම

22. ඉහත ගනුදෙනුවලින් ගැනුම් ජර්නලයේ සටහන් කරන ගනුදෙනුව වන්නේ,
(1) A ය. (2) B ය. (3) C ය. (4) D ය.

HELPMATE

23. ඉහත ගනුදෙනුවලින් A, B හා D යන ගනුදෙනුවලට අදාළ මූලාශ්‍ර ලේඛන පිළිවෙළින් දැක්වෙන පිළිතුර තෝරන්න.
(1) ජර්නල් වවුචරය, විකුණුම් ඉන්වොයිසිය හා ගැනුම් ඉන්වොයිසිය
(2) ජර්නල් වවුචරය, ගැනුම් ඉන්වොයිසිය හා විකුණුම් ඉන්වොයිසිය
(3) ගෙවීම් වවුචරය, ගැනුම් ඉන්වොයිසිය හා විකුණුම් ඉන්වොයිසිය
(4) ගැනුම් ඉන්වොයිසිය, ජර්නල් වවුචරය හා විකුණුම් ඉන්වොයිසිය

24. කපිලගේ ව්‍යාපාරයේ 2018 ඔක්තෝබර් මාසය සඳහා ලද බැංකු ප්‍රකාශයේ බැර ශේෂය රු. 12 000 කි. මෙය,
(1) ව්‍යාපාරයේ වත්කමකි. (2) ව්‍යාපාරයේ වගකීමකි.
(3) බැංකුවේ වත්කමකි. (4) ව්‍යාපාරයේ බැංකු අයිරාවකි.

- පහත සඳහන් තොරතුරු ඇසුරෙන් අංක **25** හා **26** ප්‍රශ්නවලට පිළිතුරු සපයන්න.

සඳුන්ගේ ව්‍යාපාරයේ 2018.07.31 දින සුළු මුදල් භාරකරු ළඟ ඉතිරි මුදල රු. 2 500 කි. 2018 ජූලි මාසයේ සුළු මුදල් විශ්ලේෂණ තීරුවල ශේෂ පහත දැක්වේ.

ලිපිද්‍රව්‍ය	රු. 2 500
ගමන් ගාස්තු	රු. 1 800
සංග්‍රහ වියදම්	රු. 2 000
විවිධ වියදම්	රු. 1 200

සඳුන් 2018.08.01 දින සිට සුළු මුදල් අග්‍රිමයේ වටිනාකම රු. 15 000 ක් දක්වා වැඩි කිරීමට තීරණය කරන ලදී.

25. මෙම ව්‍යාපාරයේ 2018 ජූලි මාසයේ සුළු මුදල් වියදම්වල වටිනාකම
(1) රු. 2 500 කි. (2) රු. 7 500 කි. (3) රු. 10 000 කි. (4) රු. 15 000 කි.

26. 2018.08.01 දිනට සුළු මුදල් අග්‍රිමය ප්‍රතිපූරණය කළ යුතු වටිනාකම වන්නේ,
(1) රු. 2 500 කි. (2) රු. 5 000 කි. (3) රු. 12 500 කි. (4) රු. 15 000 කි.

27. අයිතිකරු රු. 5 000 ක අතිරේක ප්‍රාග්ධනයක් යෙදවීම සටහන් කිරීමට අදාළ මූලාශ්‍ර ලේඛනය හා මූලික පොත පිළිවෙළින්,
(1) මුදල් පොත හා ලදුපතයි. (2) පොදු ජර්නලය හා ලදුපතයි.
(3) ලදුපත හා පොදු ජර්නලයයි. (4) ලදුපත හා මුදල් පොතයි.

28. ව්‍යාපාරයක් 2018.03.31 දින පිළියෙල කළ ශේෂ පිරික්සුමේ හර තීරුවේ එකතුව රු. 800 000 වූ අතර බැර තීරුවේ එකතුව රු. 825 000 ක් විය. මෙම වෙනසට හේතු වූ ගිණුම්කරණයේදී සිදු වූ වරද වන්නේ,
(1) දුන් වට්ටම් ගිණුමේ එකතුව රු. 25 000 කින් වැඩි වීම ය.
(2) විකුණුම් ගිණුමේ එකතුව රු. 25 000 කින් වැඩි වීම ය.
(3) ගැනුම් ගිණුමේ එකතුව රු. 25 000 කින් වැඩි වීම ය.
(4) ලද වට්ටම් ගිණුමේ එකතුව රු. 25 000 කින් අඩු වීම ය.

29. ව්‍යාපාරය විසින් සුමනදාසගෙන් ණයට ගත් රු. 45 000 ක් වටිනා බඩු තොගය සුමනදාසගේ ගිණුමේ රු. 54 000 ක් ලෙස සටහන් කර ඇත. මෙම ගිණුම්කරණ වරද නිවැරදි කිරීම වාර්තා කළ යුතු මූලික පොත,
(1) පොදු ජර්නලයයි. (2) ගැනුම් ජර්නලයයි.
(3) මුදල් පොතයි. (4) විකුණුම් ජර්නලයයි.

30. සේසත් ක්‍රීඩා සමාජයට අදාළ පහත ගනුදෙනු අතුරෙන් ආදායම් හා වියදම් ගිණුමේ ඇතුළත් **නොවන** ගනුදෙනුව කුමක් ද?
(1) පුවත්පත් අලෙවියෙන් ලැබීම රු. 1 000 (2) ක්‍රීඩා උපකරණ ගැනීම රු. 15 000
(3) පරිත්‍යාග ලැබීම රු. 5 000 (4) ප්‍රවාහන වියදම් ගෙවීම රු. 2 500

31. මල් පෝච්චි නිෂ්පාදන ව්‍යාපාරයක 2018 ඔක්තෝබර් මාසයේ මුළු නිෂ්පාදන පිරිවැය රු. 150 000 ක් වූ අතර මාසය තුළදී නිෂ්පාදනය කළ මල් පෝච්චි ගණන 500 කි. මල් පෝච්චියක නිෂ්පාදන පිරිවැය මත 20% ක ලාභාන්තිකයක් තබා ගන්නේ නම් මල් පෝච්චියක විකුණුම් මිල කොපමණ ද?
(1) රු. 240 (2) රු. 300 (3) රු. 360 (4) රු. 500

HELPMATE

32. පහත වගුවෙහි **X** තීරුවේ නිෂ්පාදන ආයතනවල වියදම් අයිතම කිහිපයක් ද, **Y** තීරුවේ නිෂ්පාදන පිරිවැය මූලිකාංග කිහිපයක් ද දැක්වේ.

X	Y
1. උළු නිෂ්පාදන ආයතනයක විදුලිය සඳහා වියදම	A - වක්‍ර ශ්‍රම පිරිවැය
2. ඇඟලුම් නිෂ්පාදන ආයතනයක ඇඳුම් මසන්නන්ගේ වැටුප්	B - සෘජු වෙනත් පිරිවැය
3. පාවහන් නිෂ්පාදන ආයතනයක මුරකරුගේ වැටුප	C - සෘජු ශ්‍රම පිරිවැය
4. පොත් ප්‍රකාශන ආයතනයක කර්තෘභාගය	D - වක්‍ර වෙනත් පිරිවැය

ඉහත **X** තීරුවේ සඳහන් වියදම් අයිතම **Y** තීරුවේ සඳහන් නිෂ්පාදන පිරිවැය මූලිකාංග සමග පිළිවෙළින් ගැළපූ විට ලැබෙන පිළිතුර තෝරන්න.

(1) B, A, C හා D (2) B, C, A හා D (3) D, C, A හා B (4) D, C, B හා A

33. කුමුදු 2017.04.01 දින තම ව්‍යාපාරයෙන් ඉපයූ රු. 100 000 ක් 12% ක වාර්ෂික පොලියකට ස්ථාවර තැන්පතුවක ආයෝජනය කළේ ය. වාර්ෂික පොලිය 2018.03.31දින ලැබීමට නියමිත ය.
2017.12.31 දිනෙන් අවසන් වර්ෂයට මෙම ව්‍යාපාරයේ පිළියෙල කරන ලද මූල්‍ය ප්‍රකාශනවලට අනුව

(1) ආදායම් ප්‍රකාශයේ දැක්වෙන පොලී ආදායම රු. 12 000 කි.
(2) මූල්‍ය තත්ත්ව ප්‍රකාශයේ දැක්වෙන ලැබිය යුතු පොලී ආදායම රු. 12 000 කි.
(3) මූල්‍ය තත්ත්ව ප්‍රකාශයේ දැක්වෙන ලැබිය යුතු පොලී ආදායම රු. 9 000 කි.
(4) මූල්‍ය තත්ත්ව ප්‍රකාශයේ දැක්වෙන ලැබිය යුතු පොලී ආදායම රු. 3 000 කි.

34. ව්‍යාපාරයක් 2016.01.01දින රු. 500 000 ක් වටිනා යන්ත්‍රයක් මිල දී ගත් අතර එහි ඵලදායී ජීව කාලය වර්ෂ 5 කි. එම කාලය අවසානයේ යන්ත්‍රයේ සුන්බුන් අගය රු. 50 000 කි.
ව්‍යාපාරයේ 2017.12.31 දිනෙන් අවසන් වර්ෂය සඳහා පිළියෙල කළ ආදායම් ප්‍රකාශයේ දැක්වෙන යන්ත්‍ර ක්ෂය වටිනාකම

(1) රු. 90 000 කි. (2) රු. 100 000 කි. (3) රු. 180 000 කි. (4) රු. 320 000 කි.

- පහත සඳහන් තොරතුරු උපයෝගී කර ගෙන අංක **35** සිට **40** තෙක් ප්‍රශ්නවලට පිළිතුරු සපයන්න.

ජානකගේ ව්‍යාපාරයේ 2017.12.31 දිනට පිළියෙල කළ ශේෂ පිරික්සුමෙන් උපුටා ගත් ශේෂ කිහිපයක් පහත දැක්වේ.

	(රු.)
ප්‍රාග්ධනය	300 000
තොගය (2017.01.01දිනට)	40 000
විකුණුම්	250 000
ගැනුම්	150 000
ගෙන ඒමේ කුලී	3 000
ණයගැතියෝ	35 000
රක්ෂණ වියදම්	18 000
පරිපාලන වේතන	26 000
මූල්‍ය වියදම්	4 000
ලද වට්ටම්	2 000
වෙනත් ආදායම්	5 000
දුන් වට්ටම්	10 000

අතිරේක තොරතුරු:

* 2017 වර්ෂය සඳහා රක්ෂණ ගාස්තුව රු. 20 000 කි.
* ණයගැතියන්ගෙන් රු. 3 000 ක් බොල් ණය ලෙස කපා හැරිය යුතු ය.
* 2017.12.31 දිනට ඉතිරි තොගයේ පිරිවැය රු. 30 000 කි.

35. 2017.12.31 දිනෙන් අවසන් වර්ෂය සඳහා විකුණුම් පිරිවැය

(1) රු. 87 000 කි. (2) රු. 120 000 කි. (3) රු. 160 000 කි. (4) රු. 163 000 කි.

HELPMATE

36. මෙම ව්‍යාපාරයේ 2017.12.31 දිනෙන් අවසන් වර්ෂය සඳහා දළ ලාභය
(1) රු. 87 000 කි. (2) රු. 90 000 කි. (3) රු. 130 000 කි. (4) රු. 163 000 කි.

37. මෙම ව්‍යාපාරයේ 2017.12.31 දිනෙන් අවසන් වර්ෂය තුළදී මුදලින් ගෙවා ඇති රක්ෂණ ගාස්තුව
(1) රු. 2 000 කි. (2) රු. 18 000 කි. (3) රු. 20 000 කි. (4) රු. 22 000 කි.

38. මෙම ව්‍යාපාරයේ 2017.12.31 දිනට මූල්‍ය තත්ත්ව ප්‍රකාශයේ දැක්විය යුතු ණයගැති වටිනාකම
(1) රු. 3 000 කි. (2) රු. 32 000 කි. (3) රු. 35 000 කි. (4) රු. 38 000 කි.

39. මෙම ව්‍යාපාරයේ 2017.12.31 දිනෙන් අවසන් වර්ෂය සඳහා ශුද්ධ ලාභය
(1) රු. 31 000 කි. (2) රු. 33 000 කි. (3) රු. 36 000 කි. (4) රු. 38 000 කි.

40. 2017.12.31 දිනට මෙම ව්‍යාපාරයේ අයිතිකරුගේ මුළු හිමිකම කොපමණ ද?
(1) රු. 331 000 (2) රු. 333 000 (3) රු. 336 000 (4) රු. 338 000

* *

HELPMATE

සියලු ම හිමිකම් ඇවිරිණි / முழுப் பதிப்புரிமையுடையது / All Rights Reserved]

ශ්‍රී ලංකා විභාග දෙපාර්තමේන්තුව
இலங்கைப் பரீட்சைத் திணைக்களம்
Department of Examinations, Sri Lanka

60 S I, II

අධ්‍යයන පොදු සහතික පත්‍ර (සාමාන්‍ය පෙළ) විභාගය, 2018 දෙසැම්බර්
கல்விப் பொதுத் தராதரப் பத்திர (சாதாரண தர)ப் பரீட்சை, 2018 டிசெம்பர்
General Certificate of Education (Ord. Level) Examination, December 2018

ව්‍යාපාර හා ගිණුම්කරණ අධ්‍යයනය I, II
வணிகக் கல்வியும் கணக்கீடும் I, II
Business and Accounting Studies I, II

ව්‍යාපාර හා ගිණුම්කරණ අධ්‍යයනය II

වැදගත් : උපදෙස් දී ඇති පරිදි ප්‍රශ්න **පහකට** පමණක් පිළිතුරු සපයන්න. ඊට වැඩියෙන් ලියා ඇති පිළිතුරු, අයදුම්කරු විසින් කපා හැර නොමැති අවස්ථාවල දී ලකුණු නොකර ම කපා හරිනු ලැබේ.

* **පළමුවන** ප්‍රශ්නය ඇතුළුව I කොටසෙන් ප්‍රශ්න **දෙකක්** ද, II කොටසෙන් ප්‍රශ්න **දෙකක්** ද, බැගින් තෝරාගෙන ප්‍රශ්න **පහකට** පමණක් පිළිතුරු සපයන්න.
* පිළිතුරු පැහැදිලි අත් අකුරින් ලියන්න.

1. පහත සඳහන් සිද්ධිය ඇසුරෙන් අංක (i) සිට (x) තෙක් ප්‍රශ්නවලට පිළිතුරු සපයන්න.

ව්‍යවසායකත්ව කළමනාකරණය පිළිබඳ උපාධිධාරිණියක වන හලාවත පදිංචි උදාරි තම ප්‍රදේශයේ විශාල පොල් වතු හිමියන්ගෙන් ලෙලි සහිත පොල් මිල දී ගෙන කපාපු පොල්, කොප්පරා, පොල්කටු හා පොල් කෙඳි ආශ්‍රිත විසිතුරු නිෂ්පාදිත අපනයනය කිරීමේ ව්‍යාපාරයක් 'කප්රුක නිෂ්පාදිත' නමින් පවත්වා ගෙන යයි.

'කප්රුක නිෂ්පාදිත' ව්‍යාපාරයේ 2018 ඔක්තෝබර් 01 දිනට පහත ගිණුම් ශේෂ පැවතුණි.

	රු.
● මුදල් ශේෂය	12 000
● ණයගැතියෝ	18 000
● ණයහිමියෝ	50 000
● උපකරණ	250 000
● ඉඩම් හා ගොඩනැගිලි	100 000

2018 ඔක්තෝබර් 31 දිනෙන් අවසන් මාසය තුළදී පහත ගනුදෙනු සිදු විය.

	රු.
● අත්පිට ගැනුම් (ලෙලි පොල්)	200 000
● ණයට ගැනුම් (ලෙලි පොල්)	100 000
● ණයට විකුණුම්	200 000
● අත්පිට විකුණුම්	400 000
● ගෙවූ නිෂ්පාදන සේවක වැටුප්	70 000
● නිෂ්පාදිත ප්‍රවාහනය සඳහා ගෙවූ වියදම්	60 000
● ගෙවූ ගෙන ඒමේ කුලී	20 000
● ගෙවිය යුතු විදුලි ගාස්තු	6 000

විශාල පොල් ඉඩම් කැබලි කර විකිණීම හා පොල් කෘෂි උවදුර හේතුවෙන් කාලීනව ලබා ගත හැකි පොල් ප්‍රමාණය අඩු වෙමින් පවතින බැවින් පොල් භාවිතයේදී සිදු වන නාස්තිය අවම කිරීමට උදාරි රසකාරක රහිත පිටි කළ පොල් නිෂ්පාදිතයක් හඳුන්වා දුන්නා ය.

එම නිෂ්පාදිතය, අපනයන සංවර්ධන මණ්ඩලය මගින් සංවිධානය කරන ලද ප්‍රදර්ශනයක් සඳහා ඉදිරිපත් කළ අතර, එහිදී හඳුනාගත් විදේශීය ගැනුම්කරුවකු පිටි කළ පොල් පැකට් 10 000 ක් සඳහා වන ඇණවුමක් විද්‍යුත් තැපෑලෙන් (E-Mail) එවා ඇත. 2018 දෙසැම්බර් 31 දිනට පෙර එම තොග නැව්ගත කරන බව උදාරි විසින් දුරකථනයෙන් දැනුම් දී ඇත.

තම පිටි කළ පොල් නිෂ්පාදනය පුළුල් කිරීමට ප්‍රමාණවත් මූල්‍ය ශක්තියක් නොමැති බැවින් උදාරි රු. 500 000 ක බැංකු ණය මුදලක් අයදුම් කර ඇත. පොල් හා පොල් නිෂ්පාදිත ප්‍රවාහනය සඳහා රු. 300 000 කට කුඩා ලොරි රථයක් අමර මෝටර්ස් වෙතින් 2018.10.31 දින ණයට ලබා ගන්නා ලදී.

උපකරණ වාර්ෂිකව 12% බැගින් ක්ෂය කරන අතර, 2018.10.31 දිනට ඉතිරි තොග කිසිවක් නොවී ය.

(i) (අ) ඉහත සිද්ධියේ සඳහන් 'කප්රුක නිෂ්පාදිත ව්‍යාපාරය' අයත් වන ව්‍යාපාර සංවිධාන වර්ගය කුමක් ද?

(ආ) මෙම ව්‍යාපාරයේ නිෂ්පාදනය සඳහා යොදා ගන්නා ලෙලි පොල් කුමන නිෂ්පාදන සාධකයකට අයත් වේ ද?

[අටවැනි පිටුව බලන්න.

HELPMATE

(ii) 'කප්රුක නිෂ්පාදිත' ව්‍යාපාරයේ ශක්තියක්, දුර්වලතාවක්, අවස්ථාවක් හා තර්ජනයක් සඳහා නිදසුන බැගින් සිද්ධියෙන් උපුටා ලියන්න.

(iii) (අ) පහත සඳහන් ප්‍රකාශ අලෙවිකරණ මිශ්‍රයේ කුමන විචල්‍යයට අයත් වේ ද?

1. පිටිකළ පොල් පැකට් නිෂ්පාදනය කිරීම
2. පිටිකළ පොල් පැකට් අපනයන ප්‍රවර්ධන මණ්ඩලයේ ප්‍රදර්ශනයට ඉදිරිපත් කිරීම

(ආ) පහත සඳහන් ප්‍රකාශ කුමන කළමනාකරණ කාර්යයට අයත් වේ ද?

1. 2018.12.31 දිනට පෙර පිටිකළ පොල් පැකට් තොගය නැව්ගත කිරීමට තීරණය කිරීම
2. කුඩා ලොරි රථයක් ණයට ගැනීම

(iv) (අ) 'කප්රුක නිෂ්පාදිත' ව්‍යාපාරය ලබා ගෙන ඇති උපකාරක සේවා **දෙකක්** සඳහන් කර, එම උපකාරක සේවා ලබා ගෙන ඇති බව තහවුරු කිරීමට සිද්ධියේ සඳහන් නිදසුන බැගින් ලියන්න. පිළිතුරු සැපයීමට පහත ආකාරයේ වගුවක් භාවිත කරන්න.

උපකාරක සේවා	**නිදසුන**
1.	
2.	

(v) 'කප්රුක නිෂ්පාදිත' ව්‍යාපාරයේ 2018.10.01 දිනට හිමිකම කොපමණ ද?

(vi) (අ) 'කප්රුක නිෂ්පාදිත' ව්‍යාපාරයේ සෘජු පිරිවැයක් හා වක්‍ර පිරිවැයක් වටිනාකම් සහිතව ලියන්න.

(ආ) 'කප්රුක නිෂ්පාදිත' ව්‍යාපාරයේ වගකීම් වැඩි වීමට බලපාන ගනුදෙනුවක් ලියන්න.

(vii) 'කප්රුක නිෂ්පාදිත' ව්‍යාපාරයේ 2018 ඔක්තෝබර් මාසය සඳහා පොදු ජර්නලය පිළියෙල කරන්න.

(viii) (අ) 'කප්රුක නිෂ්පාදිත' ව්‍යාපාරයේ 2018.10.31 දිනට මුදල් ශේෂය කොපමණ ද?

(ආ) 'කප්රුක නිෂ්පාදිත' ව්‍යාපාරයේ 2018.10.31 දිනට ජංගම වත්කමක් හා ජංගම වගකීමක් වටිනාකම් සහිතව ලියන්න.

(ix) 'කප්රුක නිෂ්පාදිත' ව්‍යාපාරයේ 2018 ඔක්තෝබර් මාසය සඳහා ශුද්ධ ලාභය ගණනය කරන්න.

(x) (අ) 'කප්රුක නිෂ්පාදිත' ව්‍යාපාරයේ හිමිකම් ගිණුමක් හා ආදායම් ගිණුමක් සඳහා නිදසුන බැගින් ලියන්න.

(ආ) 'කප්රුක නිෂ්පාදිත' ව්‍යාපාරයේ 2018.10.31 දිනට ජංගම නොවන වත්කම්වල ධාරණ අගය කොපමණ ද?

(ලකුණු 02 × 10 = 20 යි)

I කොටස - ව්‍යාපාර අධ්‍යයනය

(ප්‍රශ්න **දෙකකට** පමණක් පිළිතුරු සපයන්න.)

2. (i) (අ) මිනිස් අවශ්‍යතාවක් යනු කුමක් ද?

(ආ) මිනිස් අවශ්‍යතාවල ලක්ෂණ **දෙකක්** ලියන්න. (ලකුණු 02 යි)

(ii) පහත සඳහන් ප්‍රකාශ **සත්‍ය** ද **අසත්‍ය** ද යන්න දක්වන්න.

(අ) ව්‍යාපාරය තුළින් විවිධ අරමුණු ඉටු කර ගැනීමට අපේක්ෂා කරන සේවකයෝ එම ව්‍යාපාරයේ බාහිර පරිසරයට අයත් වේ.

(ආ) භාණ්ඩ හා සේවා නිෂ්පාදනය කරන ව්‍යාපාර භාවිත කරන ස්වාභාවික සම්පත් ප්‍රාග්ධනය ලෙස හැඳින්වේ.

(ඉ) සමූපකාර සමිති ලාභ අරමුණු කර නොගත් පෞද්ගලික අංශයට අයත් ව්‍යාපාර සංවිධාන වර්ගයකි.

(ඊ) නිෂ්පාදිතවල ස්වභාවය අනුව ව්‍යාපාර භාණ්ඩ නිෂ්පාදන ව්‍යාපාර හා සේවා සපයන ව්‍යාපාර ලෙස වර්ග කළ හැකි ය. (ලකුණු 02 යි)

(iii) අමා සහ රසාංගා ඇඹිලිපිටියේ පදිංචි පසිඳුගෙන් නැවුම් කිරි මිලට ගෙන, මීකිරි නිෂ්පාදනය කර අලෙවි කිරීමේ ව්‍යාපාරයක් 'අමරස මීකිරි' නමින් පවත්වා ගෙන යයි.

(අ) මෙම සිද්ධියේ සඳහන් වන අමරස මීකිරි ව්‍යාපාරය විසින් සපුරාලන මිනිස් වුවමනාව කුමක් ද?

(ආ) මෙම සිද්ධියේ සඳහන් පසිඳුගේ ව්‍යාපාර සංවිධාන වර්ගයට සාපේක්ෂව 'අමරස මීකිරි' නිෂ්පාදන ව්‍යාපාර සංවිධාන වර්ගයේ වාසි **දෙකක්** සඳහන් කරන්න.

(ලකුණු 02 යි)

[තවවැනි පිටුව බලන්න.

HELPMATE

(iv) ශ්‍රී ලංකා රුපියලට සාපේක්ෂව ඇමරිකානු ඩොලරයේ මිල ඉහළ යාම නිසා ශ්‍රී ලංකාවේ ඛනිජ තෙල් ආනයන වියදම ඉහළ ගොස් ඇත.

(අ) ඉහත ප්‍රකාශයෙන් ගම්‍ය වන ව්‍යාපාර පරිසර සාධකය කුමක් ද?

(ආ) ඛනිජ තෙල් භාවිතය අවම කිරීම සඳහා ආදේශකයක් යෝජනා කරන්න. (ලකුණු 02 යි)

(මුළු ලකුණු 08 යි)

3. (i) (අ) සිල්ලර වෙළෙඳාම යනු කුමක් ද?

(ආ) වාණිජ බැංකුවක පවත්වා ගෙන යන ගිණුම් වර්ග **දෙකක්** නම් කරන්න. (ලකුණු 02 යි)

(ii) පහත සඳහන් ප්‍රකාශ **සත්‍ය** ද **අසත්‍ය** ද යන්න දක්වන්න.

(අ) සිල්ලර වෙළෙඳාම හා තොග වෙළෙඳාම අතර ඇති ප්‍රධානතම වෙනස වන්නේ මිල දී ගන්නාගේ චේතනාව ය.

(ආ) විශේෂ රේඛනය සහිත චෙක්පතක් ඕනෑම වාණිජ බැංකුවක ඇති ජංගම ගිණුමක තැන්පත් කළ හැකි ය.

(ඉ) දේපළ රක්ෂණයේදී අවදානම නිශ්චිත වන අතර ජීවිත රක්ෂණයේදී අවදානම අවිනිශ්චිත වේ.

(ඊ) සන්නිවේදන ක්‍රියාවලියේදී පණිවිඩය යවන්නා පණිවිඩය සම්බන්ධයෙන් ක්‍රියාකරන ආකාරය ප්‍රතිචාරයයි.

(ලකුණු 02 යි)

(iii) සාරංගා බතික් නිෂ්පාදකයෝ විසින් බතික් නිර්මාණ තොගයක් සිංගප්පූරුවේ සිටින රමේෂ්ට ගුවන් මගින් යවන ලදී.

(අ) මෙහි සඳහන් ආනයනකරු හා අපනයනකරු නම් කරන්න.

(ආ) මෙහි සඳහන් ප්‍රවාහන ක්‍රමයට අදාළ ප්‍රවාහන මූලිකාංග වන මාර්ගය හා මාධ්‍යය සඳහා නිදසුන් වෙන වෙන ම දක්වන්න.

(ලකුණු 02 යි)

(iv) විමල්ගේ රු. 2 000 000 ක් වටිනා මෝටර් රථය ශ්‍රී ලංකා රක්ෂණ සංස්ථාවේ එම වටිනාකමට රක්ෂණය කර තිබූ අතර එම රථය අනතුරකට භාජනය වී රු. 500 000 ක අලාභයක් සිදු විය. එම අවස්ථාවේ පදික වේදිකාවේ ගමන් කරමින් සිටි සුනිමල්ට ද සුළු තුවාල සිදු විය.

ඉහත සිද්ධියේ රක්ෂණයට සම්බන්ධ පහත දෑ සඳහන් කරන්න.

(අ) පළමු පාර්ශ්වය

(ආ) දෙවන පාර්ශ්වය

(ඉ) තෙවන පාර්ශ්වය

(ඊ) විමල්ට ලැබෙන වන්දි මුදල

(ලකුණු 02 යි)

(මුළු ලකුණු 08 යි)

4. (i) (අ) 'කළමනාකරණය' යනු කුමක් ද?

(ආ) සාමාන්‍ය කොටස්වල ආයෝජනයෙන් ලැබෙන ප්‍රතිලාභ **දෙකක්** ලියන්න. (ලකුණු 02 යි)

(ii) පහත සඳහන් ප්‍රකාශ **සත්‍ය** ද **අසත්‍ය** ද යන්න දක්වන්න.

(අ) ව්‍යාපාරය සැලසුම් කළ කටයුතු ඒ ආකාරයෙන්ම සිදු වී ඇත් දැයි සොයා බැලීම සැලසුම්කරණයයි.

(ආ) ව්‍යාපාරයකට වඩාත් ආකර්ෂණීය ලෙස මෙන්ම ලාභදායි ලෙස තෘප්තිමත් කළ හැකි පාරිභෝගික කොටස ඉලක්ක වෙළෙඳපොළ වේ.

(ඉ) ආයෝජන මාර්ගයක් තෝරා ගැනීමේදී සලකා බැලිය යුත්තේ එම ආයෝජනයේ අවදානම පමණි.

(ඊ) පුද්ගලයකු උපයා ගත් ආදායමෙන් ඉතිරි කර ගත් මුදලක් ආර්ථික ප්‍රතිලාභයක් අපේක්ෂාවෙන් ඵලදායි මාර්ගයක යෙදවීම ආයෝජනය නම් වේ.

(ලකුණු 02 යි)

(iii) ඉහළ අවදානම් දැරීමට අකැමැති රත්නා විසින් රු. 1 200 000 කට මිලට ගත් ඉඩම් කැබැල්ල වර්ෂයකට පසු රු. 1 500 000 කට විකුණන ලදී. ඇය මෙම මුදල ඉදිරි මාසය තුළදී තම දියණියගේ උසස් අධ්‍යාපන කටයුතු සඳහා යෙදවීමට අපේක්ෂා කරයි.

(අ) ඉඩම විකිණීම නිසා රත්නාට ලැබුණු ප්‍රතිලාභයේ වටිනාකම කොපමණ ද?

(ආ) ඉහත (අ) හි ප්‍රතිලාභය හඳුන්වන නාමය කුමක් ද?

(ඉ) දියණියගේ අධ්‍යාපන කටයුතුවලට යොදවන තෙක් රත්නාගේ මුදල් ආයෝජනය කිරීමට වඩාත් සුදුසු ආයෝජන මාර්ගය කුමක් ද?

(ඊ) ඉහත (ඉ) හි ඔබගේ යෝජනාවට හේතුව දක්වන්න.

(ලකුණු 02 යි)

[දහවැනි පිටුව බලන්න.

HELPMATE

(iv) පාසලේ වාර්ෂික අධ්‍යාපන චාරිකාව සඳහා 2018 මාර්තු මස 31 වන දින අනුරාධපුරය හා පොළොන්නරුව නැරඹීමට සංවිධායකයින් විසින් තීරණය කරන ලදී. ප්‍රථමාධාර සහ සංග්‍රහ කමිටු සඳහා සිසුන් පත් කරන ලදී. චාරිකාව නිමවූ පසු, එහි ප්‍රගතිය පිළිබඳව විදුහල්පතිතුමා විමසූ අතර, පන්ති භාර ගුරුතුමිය විසින් චාරිකාවේ වාර්තාව ද සපයන ලදී.

(අ) ඉහත සිද්ධියේ සඳහන් වන කළමනාකරණ කාර්ය **දෙකක්** සඳහන් කරන්න.

(ආ) ඉහත 'අ' හි සඳහන් කළ එක් එක් කළමනාකරණ කාර්යය සඳහා නිදසුන බැගින් ලියන්න.

(ලකුණු 02 යි)

(මුළු ලකුණු 08 යි)

II කොටස - ගිණුම්කරණය

(ප්‍රශ්න **දෙකකට** පමණක් පිළිතුරු සපයන්න.)

5. (i) (අ) වත්කමක් යනු කුමක් ද?

(ආ) හිමිකම් ගිණුම්වලට අදාළ ද්විත්ව සටහන් මූලධර්මය ලියන්න. (ලකුණු 02 යි)

(ii) පහත සඳහන් වන්නේ ලී බඩු වෙළෙඳසැලක සිදු වූ ගනුදෙනු දෙකකි.

(අ) කළමනාකරුගේ ප්‍රයෝජනය සඳහා විධායක පුටුවක් රු. 20 000 කට ලක්මල් ලී බඩු වෙළෙඳසැලෙන් ණයට ගැනීම

(ආ) රු. 15 000 ක මේසයක් කසුන්ට ණයට විකිණීම

ඉහත එක් එක් ගනුදෙනුවට අදාළ මූලාශ්‍ර ලේඛනය හා මූලික සටහන් පොත සඳහන් කරන්න.

(ලකුණු 02 යි)

(iii) විදුලි උපකරණ අලෙවි කරන සමන්තගේ ව්‍යාපාරයේ 2018 ජනවාරි 31 දිනෙන් අවසන් වූ මාසයේ සිදු වූ ගනුදෙනු කිහිපයක් පහත දැක්වේ.

1. රු. 100 000 ක බැංකු ණය මුදලක් ලබා ගැනීම
2. රු. 50 000 ක් වටිනා විදුලි උපකරණ තොගයක් ණයට ගැනීම
3. ණයහිමියන්ට රු. 8 000 ක් මුදලින් ගෙවීම
4. රු. 25 000 ක් පිරිවැය වූ විදුලි උපකරණ තොගයක් රු. 40 000 කට අත්පිට මුදලට විකිණීම
5. සමන්ත පෞද්ගලික ප්‍රයෝජනය සඳහා රු. 5 000 ක් ව්‍යාපාරයේ මුදලින් ගැනීම

අවශ්‍ය වන්නේ:

(අ) ඉහත එක් එක් ගනුදෙනුව ගිණුම්කරණ සමීකරණයට බලපාන ආකාරය දැක්වීම
(පිළිතුරු සැපයීමේදී පහත දැක්වෙන ආකෘතිය භාවිත කරන්න. පළමු ගනුදෙනුව සටහන් කර ඇත.)

ගනුදෙනුව	වත්කම් (රු.)			= හිමිකම් (රු.)	+	වගකීම් (රු.)
	ලී බඩු හා උපකරණ	තොගය	මුදල්	හිමිකම්	බැංකු ණය	ණයහිමියෝ
2018.01.01 දිනට ශේෂය	160 000	70 000	25 000	235 000	–	20 000
1	–		+ 100 000		+ 100 000	–
2						
3						
4						
5						

(ආ) 2018.01.31 දිනට සමන්තගේ ව්‍යාපාරයේ පහත සඳහන් අයිතමවල අගය කොපමණ ද?

1. ජංගම වත්කම්
2. ජංගම නොවන වත්කම්
3. ජංගම වගකීම්
4. ජංගම නොවන වගකීම්

(ලකුණු 04 යි)

HELPMATE

(iv) තුෂාරගේ සිල්ලර වෙළෙඳ ව්‍යාපාරයේ 2018 මැයි මාසයේ සිදු වූ ගනුදෙනු කිහිපයක් පහත දැක්වේ.

1. 2018.05.03 – එකක් රු. 200 බැගින් තේ කොළ පැකට් 20 ක් සමීරගෙන් ණයට ගැනීම (ඉන්. අංක 612) අඩු කළ වෙළෙඳ වට්ටම 5%
2. 2018.05.05 – එකක් රු. 15 බැගින් බිත්තර 20 ක් අත්පිට මුදලට ගැනීම (ලදුපත් අංක 25)
3. 2018.05.18 – එකක් රු. 5.00 බැගින් ගිනි පෙට්ටි 100 ක් පහන්ගෙන් ණයට ගැනීම (ඉන්. අංක 305)
4. 2018.05.23 – ටෙක්නෝ වෙළෙන්දෝ වෙතින් රු. 25 000 ක් වටිනා පරිගණක මේසයක් ණයට ගැනීම

අවශ්‍ය වන්නේ:

(අ) 2018 මැයි මාසය සඳහා තුෂාරගේ ව්‍යාපාරයේ ගැනුම් ජර්නලය පිළියෙල කිරීම

(ආ) 2018.05.31 දිනට ගැනුම් ජර්නලයේ තොරතුරු ලෙජර් ගිණුම්වලට පිටපත් කිරීම (ලකුණු 04 යි)

(මුළු ලකුණු 12 යි)

6. (i) (අ) බැංකු ප්‍රකාශය යනු කුමක් ද?

(ආ) ව්‍යාපාරයේ බැංකු ගිණුමේ ශේෂය හා බැංකු ප්‍රකාශයේ ශේෂය වෙනස්වීමට හේතු විය හැකි කරුණු **දෙකක්** ලියන්න. (ලකුණු 02 යි)

(ii) අල්මාරි නිෂ්පාදනය කරන සඳුන්ගේ ව්‍යාපාරයේ 2018 නොවැම්බර් මාසයේ තොරතුරු කිහිපයක් පහත දැක්වේ.

- ✻ ලී සඳහා වියදම රු. 100 000
- ✻ මාසික විදුලි ගාස්තුව රු. 2 500
- ✻ වඩු කාර්මික වැටුප් රු. 60 000
- ✻ වෙනත් සෘජු වියදම් රු. 17 500
- ✻ වඩු මඩුවේ කුලිය රු. 20 000

නොවැම්බර් මාසය තුළ නිෂ්පාදනය කළ අල්මාරි ගණන 5 කි. අල්මාරියක විකුණුම් මිල රු. 50 000 කි.

අවශ්‍ය වන්නේ:

(අ) 2018 නොවැම්බර් මාසයට අදාළ ප්‍රාථමික පිරිවැය

(ආ) එක් අල්මාරියක් විකිණීමෙන් ලැබෙන ලාභය (ලකුණු 02 යි)

(iii) (අ) ව්‍යාපාරයක ගිණුම් තැබීමේදී සිදු වූ වැරදි නිවැරදි කිරීම සඳහා තබා තිබූ අසම්පූර්ණ ජර්නල් සටහන් දෙකක් පහත දැක්වේ.

පොදු ජර්නලය

	දිනය	වවුචර් අංකය	විස්තරය	ලෙ.පි	හර (රු.)	බැර (රු.)
(1)	2018.03.31	101	ගැනුම් ගිණුම හර ණයහිමි ගිණුම (.....)		40 000	40 000
(2)		102	කාර්යාල උපකරණ ගිණුම හර ගැනුම් ගිණුම (.....)		20 000	20 000

අවශ්‍ය වන්නේ:

ඉහත වැරදි නිවැරදි කිරීම්වලට අදාළ සංලක්ෂ්‍ය වෙන වෙන ම ලියා දැක්වීම (ලකුණු 02 යි)

HELPMATE

(ආ) සුමුදුගේ ව්‍යාපාරයේ 2018.03.31 දිනට පිළියෙල කරන ලද ශේෂ පිරික්සුම සමාන නොවූයෙන් වෙනස අවිනිශ්චිත ගිණුමට මාරු කරන ලදී.
පහත දැක්වෙන්නේ සුමුදුගේ ව්‍යාපාරයේ ගිණුම්කරණ වැරදි නිවැරදි කිරීමෙන් පසු පිළියෙල කරන ලද අවිනිශ්චිත ගිණුමයි.

අවිනිශ්චිත ගිණුම

දිනය	විස්තරය	ස/පි	වටිනාකම (රු.)	දිනය	විස්තරය	ස/පි	වටිනාකම (රු.)
	ශේෂ පිරික්සුමේ වෙනස		.....		උපකරණ ගිණුම		12 000
	විකුණුම් ගිණුම		5 000		විදුලි ගාස්තු ගිණුම		4 000
	ගැනුම් ගිණුම		2 000				

අවශ්‍ය වන්නේ:

1. වැරදි නිවැරදි කිරීමට පෙර ශේෂ පිරික්සුමේ වෙනස
2. අවිනිශ්චිත ගිණුමේ ශේෂය ඇතුළත් කිරීමට පෙර 2018.03.31 දිනට පිළියෙල කළ ශේෂ පිරික්සුමේ හර තීරුවේ එකතුව රු. 85 000 වූයේ නම් ශේෂ පිරික්සුමේ බැර තීරුවේ එකතුව

(ලකුණු 02 යි)

(iv) 2018.10.31 දිනට සපුමල්ගේ ව්‍යාපාරයේ බැංකු ගිණුමේ හර ශේෂය රු. 16 000 ක් විය. එදිනට බැංකුවෙන් ලද බැංකු ප්‍රකාශනයේ ශේෂය එම ශේෂය හා නොගැළපුණි.
පසුව වෙනසට හේතු ලෙස පහත කරුණු අනාවරණය කර ගන්නා ලදී.

1. මාසය තුළ තැන්පත් කළ නමුත් නිෂ්කාශනය නොවූ චෙක්පත්වල වටිනාකම රු. 5 000
2. බැංකු ගිණුමේ සටහන් නොවූ බැංකුව අය කළ ගාස්තු රු. 500
3. මාසය තුළදී නිකුත් කළ නමුත් ගෙවීමට ඉදිරිපත් නොකළ චෙක්පත්වල වටිනාකම රු. 8 000
4. බැංකු ගිණුමේ සටහන් නොවූ බැංකුවට සෘජුවම ලැබුණු ණයගැති ප්‍රේෂණ රු. 2 000

අවශ්‍ය වන්නේ:

(අ) 2018.10.31 දිනට ව්‍යාපාරයේ බැංකු ගිණුමේ ශේෂය සංශෝධනය කිරීම
(ආ) 2018.10.31 දිනට බැංකු සැසඳුම් විස්තරය පිළියෙල කිරීම

(ලකුණු 04 යි)
(මුළු ලකුණු 12 යි)

7. (i) (අ) තනි පුද්ගල ව්‍යාපාරයක පිළියෙල කරනු ලබන මූල්‍ය ප්‍රකාශන මොනවා ද?
(ආ) ලැබිය යුතු ආදායම් ගිණුම්ගත කිරීමට අදාළ ද්විත්ව සටහන ලියන්න. (ලකුණු 02 යි)

(ii) ලහිරු ක්‍රීඩා සමාජයේ සාමාජික සංඛ්‍යාව 60 දෙනෙකි. එක් සාමාජිකයකුගේ වාර්ෂික සාමාජික ගාස්තුව රු. 1 000 කි. 2018.03.31 දිනෙන් අවසන් වර්ෂය සඳහා පිළියෙල කළ අසම්පූර්ණ ලැබීම් හා ගෙවීම් ගිණුම සහ ආදායම් ප්‍රකාශය පහත දැක්වේ.

ලහිරු ක්‍රීඩා සමාජයේ 2018.03.31 දිනෙන් අවසන් වර්ෂය සඳහා
ලැබීම් හා ගෙවීම් ගිණුම

	රු.		රු.
සාමාජික මුදල්	A	ලිපිද්‍රව්‍ය වියදම්	5 000
කොඩි විකිණීමෙන් ලැබීම්	8 000	ප්‍රවාහන ගාස්තු	8 500
		උත්සව වියදම්	12 500

ලහිරු ක්‍රීඩා සමාජයේ 2018.03.31 දිනෙන් අවසන් වර්ෂය සඳහා
ආදායම් ප්‍රකාශය

	රු.
ආදායම්:	
සාමාජික ගාස්තු	60 000
කොඩි විකිණීමෙන් ආදායම්	B
වියදම්:	
ප්‍රවාහන ගාස්තු	C
උත්සව වියදම්	12 500
ලිපිද්‍රව්‍ය වියදම්	5 000

[දහතුන්වැනි පිටුව බලන්න.

HELPMATE

අමතර තොරතුරු:

- සාමාජිකයින් අටදෙනකු වර්ෂය සඳහා සාමාජික මුදල් ගෙවා නැත.
- 2018.03.31 දිනට උපචිත ප්‍රවාහන ගාස්තු රු. 2 000 කි.
- කොඩි විකිණීමෙන් ලැබිය යුතු මුදල රු. 600 කි.

අවශ්‍ය වන්නේ:

(අ) ඉහත A, B හා C යන ස්ථාන සඳහා නිවැරදි වටිනාකම් වෙන වෙන ම

(ආ) 2018.03.31 දිනෙන් අවසන් වර්ෂය සඳහා ක්‍රීඩා සමාජයේ අතිරික්තය හෝ ඌනතාව

(ලකුණු 02 යි)

(iii) කවිඳුගේ ව්‍යාපාරයේ 2017.12.31 දිනට ශේෂ පිරික්සුම පහත දැක්වේ.

	හර (රු.)	බැර (රු.)
ඉඩම් හා ගොඩනැගිලි (පිරිවැය)	300 000	
ප්‍රාග්ධනය		500 000
බෙදාහැරීමේ මෝටර් රථය (පිරිවැයට)	400 000	
බෙදාහැරීමේ මෝටර්රථ ක්ෂය වෙන් කිරීම් (2017.01.01 දිනට)		60 000
2017.01.01 දිනට තොගය	25 000	
9% බැංකු ණය		100 000
ගැනුම්	150 000	
විකුණුම්		240 000
වේතන	8 000	
ණයගැතියෝ	20 000	
ණයහිමියෝ		17 000
ලද වට්ටම්		3 000
දුන් වට්ටම්	1 000	
ගෙන ඒමේ කුලී	1 500	
ගෙවූ බැංකු ණය පොලී	4 500	
බොල් ණය	800	
විදුලි ගාස්තු	2 000	
වරිපනම්	200	
මුදල් ශේෂය	7 000	
	920 000	920 000

අමතර තොරතුරු:

* 2017.12.31 දිනට තොගය රු. 25 000
* බෙදාහැරීමේ රථ සරල මාර්ග ක්‍රමයට වාර්ෂිකව 10% බැගින් ක්ෂය කෙරේ.
* ණයගැතියන්ගෙන් රු. 1 200 ක් බොල් ණය ලෙස කපා හැරීමට තීරණය කරන ලදී.

අවශ්‍ය වන්නේ:

(අ) 2017.12.31 දිනෙන් අවසන් වර්ෂය සඳහා ලාභ හෝ අලාභ ප්‍රකාශය (ලකුණු 04 යි)

(ආ) 2017.12.31 දිනට මූල්‍ය තත්ත්ව ප්‍රකාශය (ලකුණු 04 යි)

(මුළු ලකුණු 12 යි)

* * *

HELPMATE

HELPMATE